8

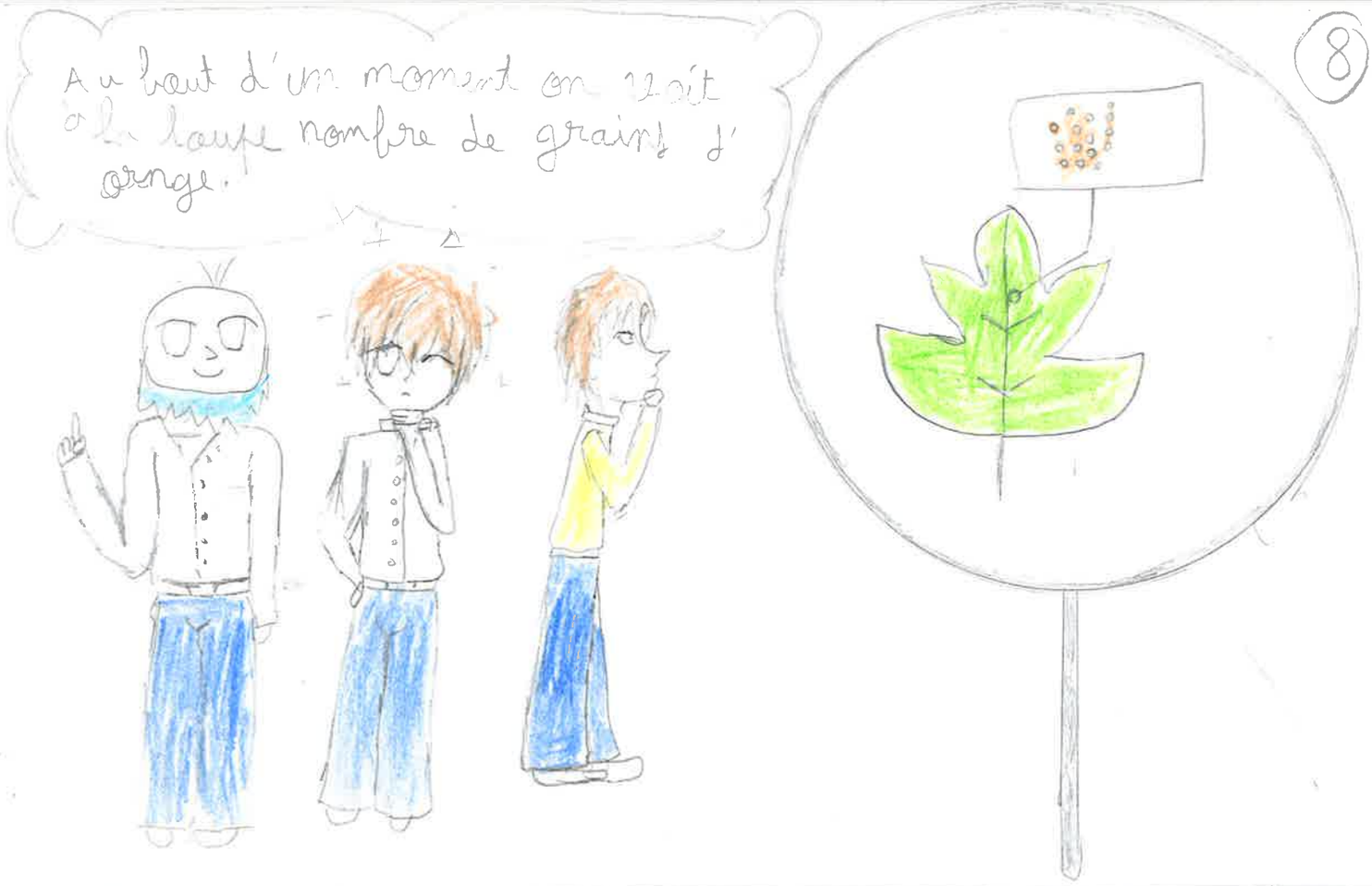
Au bout d'un moment on voit à la loupe nombre de grains d'orange.

9

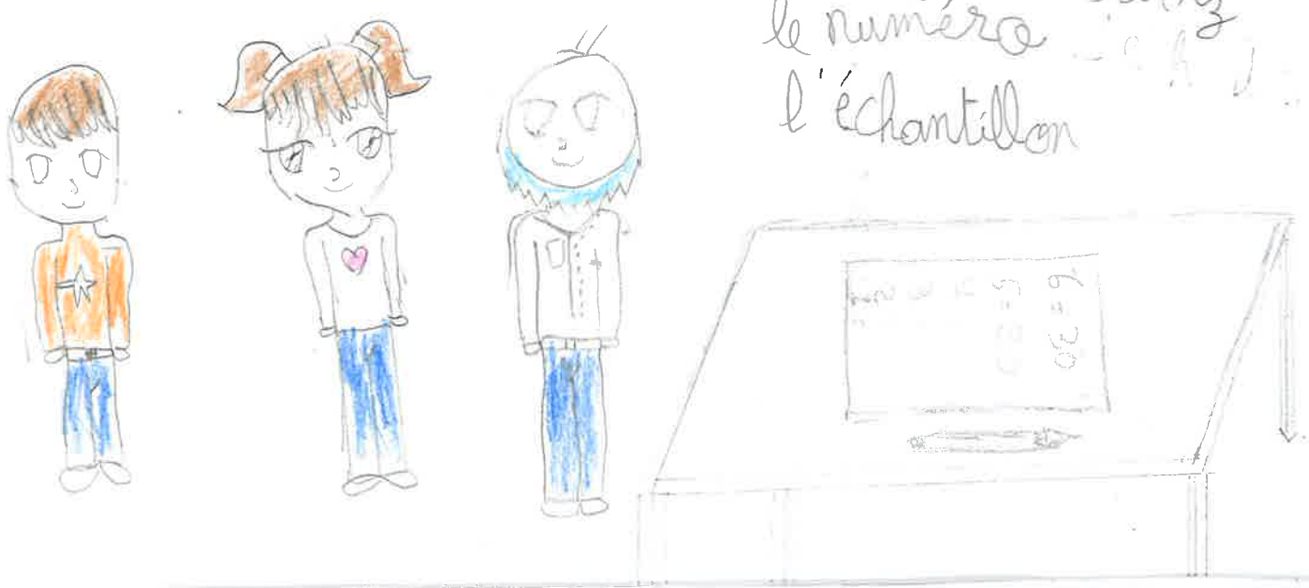
Enregistrez le nombre de cellules orange et écrivez le numéro de l'échantillon

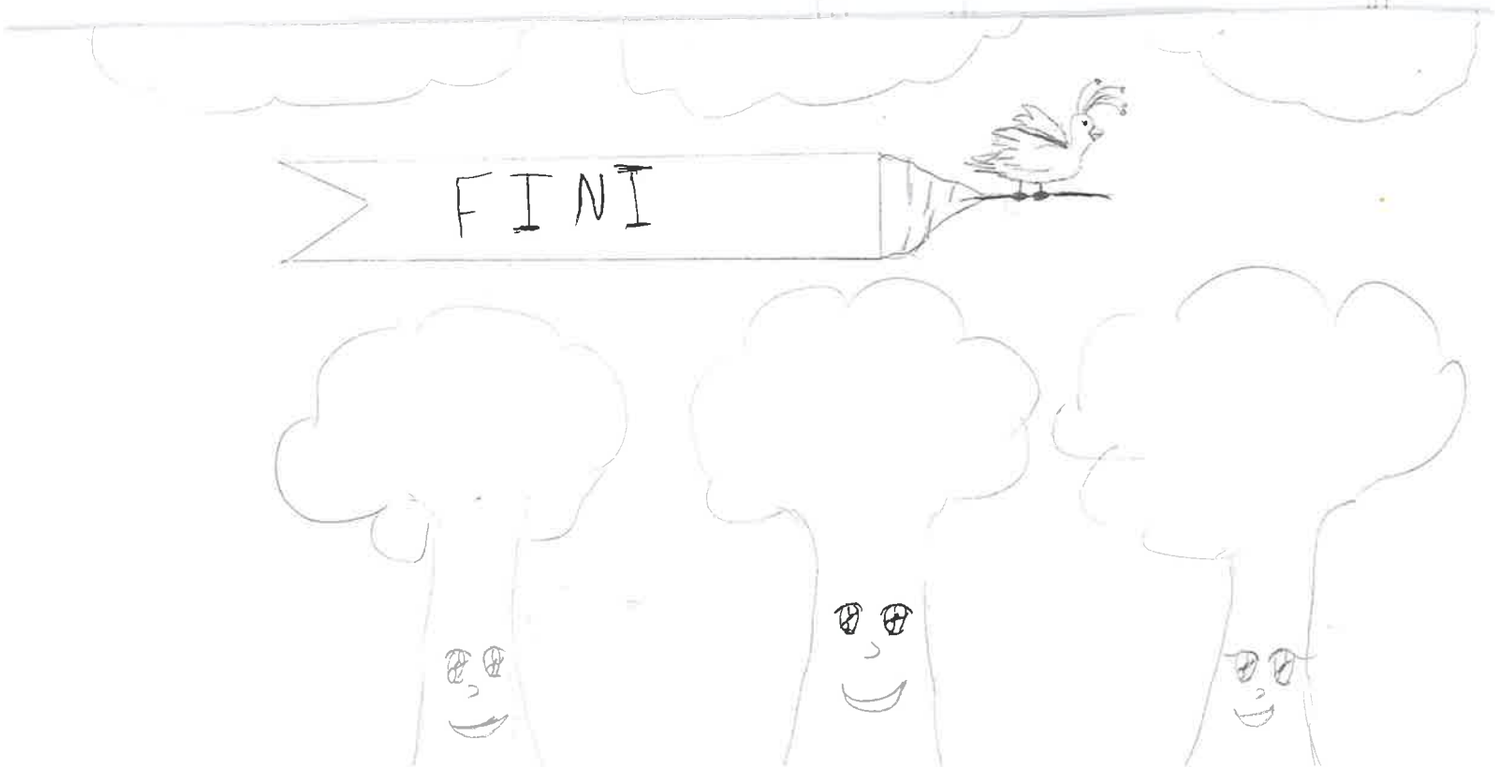
FINI